Nom Corrigé

Nombre chromatique ou graphe coloré

1. Déterminer le nombre minimal de couleurs nécessaires pour colorier les graphes suivants de façon que deux sommets reliés par une arête soient de couleurs différentes.

a)

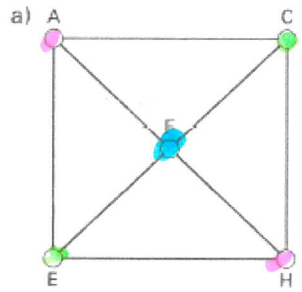

Réponse : 3

c)

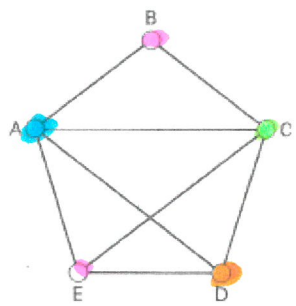

Réponse : 4

b)

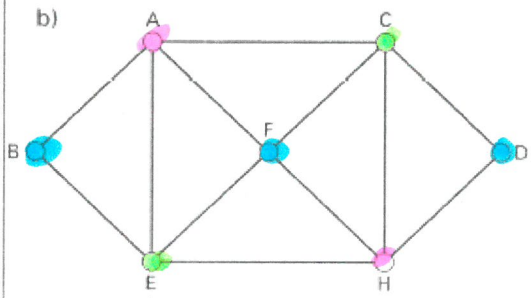

3

d)

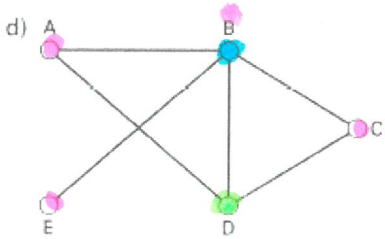

3

1. suite

e)

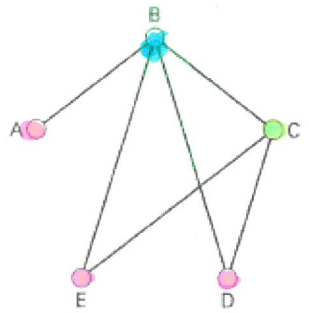

Réponse: 4

g)

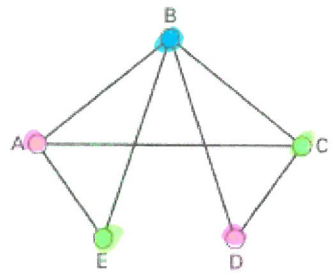

Réponse: 3

f)

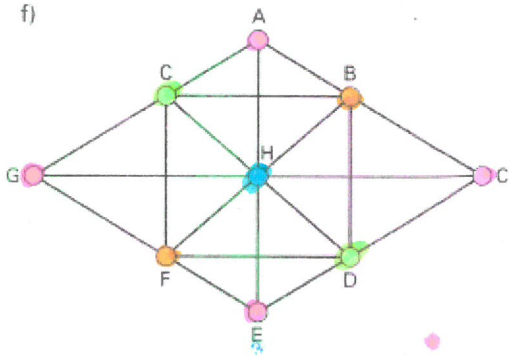

4

h)

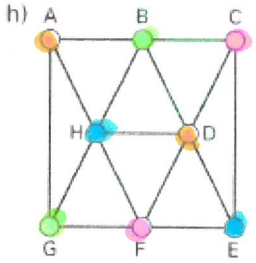

4